Übung 6

Name: _____

Ordne zu !

Beispiel:

12 Uhr und 5 Minuten

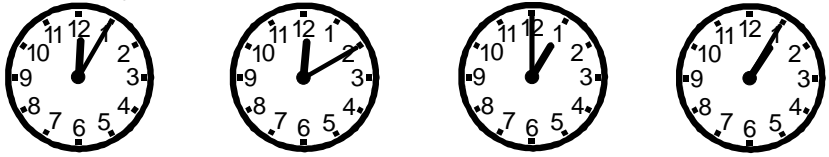

3 Uhr und 55 Minuten

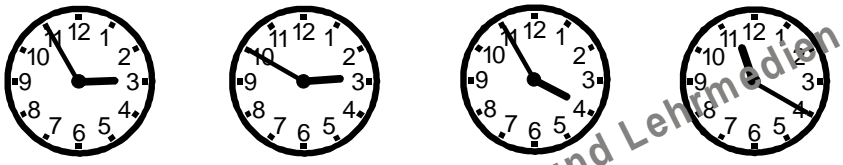

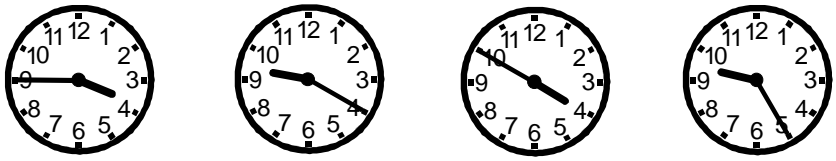

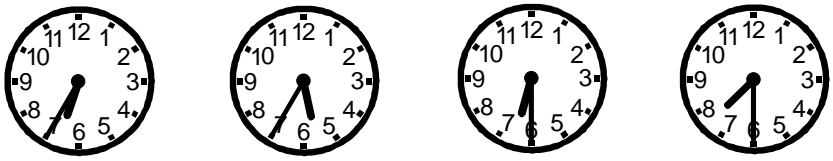

_____

9 Uhr und 20 Minuten

_____

6 Uhr und 35 Minuten

© REPO - Lern- und Lehrmedien