Übung 24

Name: _____

Wie viele Euro und wie viele Cent sind dargestellt?

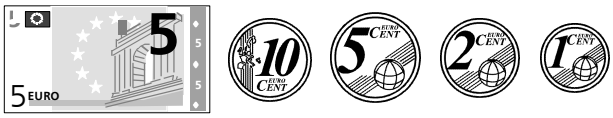

= ..... Euro und ..... Cent

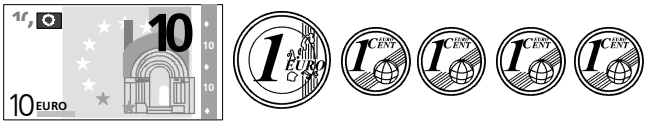

= ..... Euro und ..... Cent

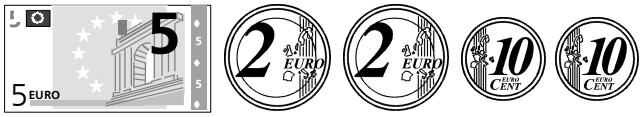

= ..... Euro und ..... Cent

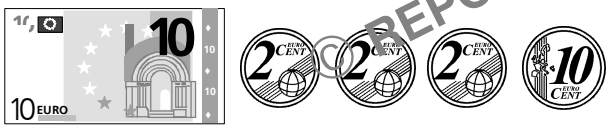

= ..... Euro und ..... Cent

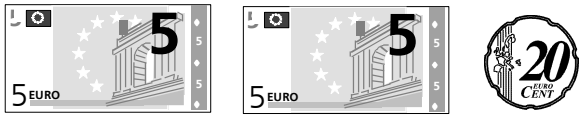

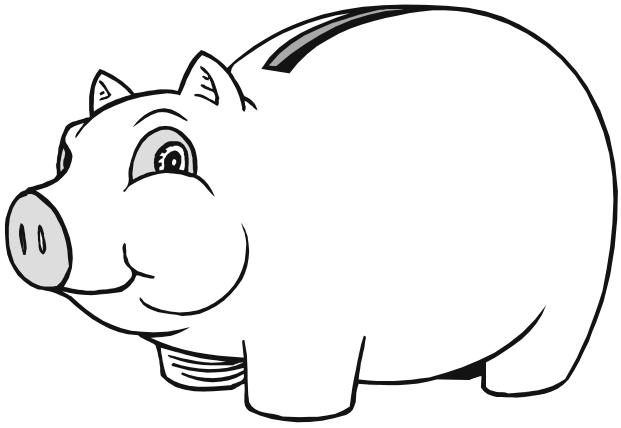

= ..... Euro und ..... Cent

© REPO - Lern- und Lehrmedien